Istituto Statale Istruzione Superiore

"LUIGI DE' MEDICI"
Via Zabatta, 19 - 80044 - OTTAVIANO (NA)
Tel. 0815293222 - Fax 0815295420
E-mail: nais05800r@istruzione.it - nais05800r@pec.istruzione.it
Cod.Mecc. NAIS05800R - Cod. Fisc. 84007150638
I.P.S.E.O.A. – sede Centrale - Via Zabatta 19 Ottaviano (NA) - Tel. 0815293222 - Fax 0815295420
I.P.S.E.O.A. – sede Succ.le- Via Funari – Ottaviano (NA) – Tel. 0815294074 – 0813624604
I.P.S.E.O.A. – corso Serale – Via Zabatta 19 Ottaviano (NA) - Tel. 0815293222 - Fax 0815295420
Sede Aggregata – I.P.I.A. - Via C. Peano – Ottaviano (NA) – Tel. 08182

PROVA BIENNIO - ITALIANO IPIA

1) In quale frase l'articolo determinativo è usato in modo errato?
   a- La Gaia è la mia migliore amica
   b- La mia amica Francesca mi ha fatto un bel regalo
   c- Per quell' interpretazione l'attrice ha ricevuto l'Oscar.
   d- Non conosco la poesia di cui mi parli

2) In quale delle seguenti parole l'apostrofo non va messo dinanzi all'articolo indeterminativo?
   a- Un'ape
   b- Un'albero
   c- Un' auto
   d- Un' aragosta

3) Sottolinea l'aggettivo superlativo
   a- Forte
   b- No
   c- Ricco
   d- Potentissimo

4) Lo scrittore greco Esopo è autore di:
   a- Favole
   b- Fiabe
   c- Novelle
   d- Romanzo

5) La sequenza descrittiva in un testo narrativo indica:

   a- I discorsi diretti dei personaggi
   b- Racconta le azioni dei personaggi

c- Descrive i luoghi, gli ambienti e i personaggi
d- Riporta le riflessioni dei personaggi o del narratore

6) Individua la frase con il complemento oggetto

a- Ho lasciato l'astuccio nella mia camera
b- L'urlo di Tarzan risuonò nella foresta
c- Ieri ho scritto a Paola
d- Siamo partiti di là

7) Individua quale frase ha il complemento di specificazione

a- Ho lasciato l'astuccio in camera
b- L'urlo di Tarzan risuonò nella foresta
c- Ieri ho scritto a Paola
d- Siamo partiti da Firenze

8) Il viaggio in Sicilia che questa guida propone è, dunque, un viaggio in una regione d'Italia straordinariamente ricca d'arte e di storia, cui fan da cornice paesaggi di prorompente bellezza che quasi stordiscono per intensità e varietà.

Individua a quale tipologia appartiene il presente testo:
a- Testo descrittivo
b- Testo narrativo
c- Testo valutativo
d- Testo regolativo

9) Una metafora è :

a. Una figura retorica di suono
b. Una figura retorica di ordine
c. Una figura retorica di significato
d. Un tipo di componimento

10) “Din.. don..Mi dicono, Dormi! “ il verso contiene:

a- Metafora
b- Sinestesia
c- Onomatopea
d- Sinneddoche

11) Che cosa succede nel testo quando c'è un chiasmo?

a- Si omette una parte del discorso, lasciandola sottintesa
b- Si crea una specie di incrocio tra due coppie di parole
c- Si dispongono i termini in ordine crescente
d- Si ripete una particolare parola all'inizio di ogni verso

12) Che cos'è una sinestesia?

a- La sostituzione di una parola con un'altra che contiene le stesse consonanti
b- L'attribuzione di qualità umane a cose o animali
c- la sostituzione di una parola con un'altra dal significato attenuato
d- L'accostamento di due parole che appartengono a due sfere sensoriali diverse

13) Quale figura retorica è contenuta nella frase seguente?

Quella donna è una perla

a- Similitudine
b- Metafora
c- Ossimoro
d- Ironia

14) In quale genere letterario troviamo le funzioni di Propp?

a- Nella fiaba
b- Nella favola
c- Nel racconto
d- Nella novella

15) Sottolinea la parola in cui la divisione di sillabe è corretta

a- su-bac-que-o
b- sub-ac-qu-eo
c- su-b-acq-eo
d- s-ub-acq-eo

Il capodipartimento

Istituto Statale Istruzione Superiore

"LUIGI DE' MEDICI"
Via Zabatta, 19 - 80044 - OTTAVIANO (NA)
Tel. 0815293222 - Fax 0815295420
E-mail: nais05800r@istruzione.it - nais05800r@pec.istruzione.it
Cod.Mecc. NAIS05800R - Cod. Fisc. 84007150638
I.P.S.E.O.A. – sede Centrale - Via Zabatta 19 Ottaviano (NA) - Tel. 0815293222 - Fax 0815295420
I.P.S.E.O.A. – sede Succ.le- Via Funari – Ottaviano (NA) – Tel. 0815294074 – 0813624604
I.P.S.E.O.A. – corso Serale – Via Zabatta 19 Ottaviano (NA) - Tel. 0815293222 - Fax 0815295420
Sede Aggregata – I.P.I.A. - Via C. Peano – Ottaviano (NA) – Tel. 0818278079

PROVA DI INGLESE

Choose the correct alternative

1) How old are you?

a- fifteen years

b- have fifteen years

c- I'm fifteen

d- fifteen old

2) **Can I have a glass of water, please? I'm really……..**

a- hungry

b- tired

c- hurry

d- thirsty

3) Where are you from?..... from London.

a- you are

b- I am

c- he is

d- am I

4) How often…… your emails? Very often now, on my smartphone!

a- do you check

b- are you checking

Istituto Statale Istruzione Superiore
"LUIGI DE' MEDICI"
Via Zabatta, 19 - 80044 - OTTAVIANO (NA)
Tel. 0815293222 - Fax 0815295420
E-mail: nais05800r@istruzione.it - nais05800r@pec.istruzione.it
Cod.Mecc. NAIS05800R - Cod. Fisc. 84007150638
I.P.S.E.O.A. – sede Centrale - Via Zabatta 19 Ottaviano (NA) - Tel. 0815293222 - Fax 0815295420
I.P.S.E.O.A. – sede Succ.le- Via Funari – Ottaviano (NA) – Tel. 0815294074 – 0813624604
I.P.S.E.O.A. – corso Serale – Via Zabatta 19 Ottaviano (NA) - Tel. 0815293222 - Fax 0815295420
Sede Aggregata – I.P.I.A. - Via C. Peano – Ottaviano (NA) – Tel. 0818278079

c- you are check

d- check you

5)…….those crystal glasses!

a- touch not

b- let not touch

c- dont touch

d- touch you

6) Where were you born?.....in Naples

a- I am born

b- I were born

c- we was born

d- I was born

7) Where did you go last night?..... to Pompei.

a- I goed

b- I went

c- I go

d- we gone

8) I……just seen " Gone with the wind"

a- I am

b- I are

c- I has

d- I have

Istituto Statale Istruzione Superiore
"LUIGI DE' MEDICI"
Via Zabatta, 19 - 80044 - OTTAVIANO (NA)
Tel. 0815293222 - Fax 0815295420
E-mail: nais05800r@istruzione.it - nais05800r@pec.istruzione.it
Cod.Mecc. NAIS05800R - Cod. Fisc. 84007150638
I.P.S.E.O.A. – sede Centrale - Via Zabatta 19 Ottaviano (NA) - Tel. 0815293222 - Fax 0815295420
I.P.S.E.O.A. – sede Succ.le- Via Funari – Ottaviano (NA) – Tel. 0815294074 – 0813624604
I.P.S.E.O.A. – corso Serale – Via Zabatta 19 Ottaviano (NA) - Tel. 0815293222 - Fax 0815295420
Sede Aggregata – I.P.I.A. - Via C. Peano – Ottaviano (NA) – Tel. 0818278079

9) When I…….. Tom, he was going to the school.

a- was seeing

b- used to see

c- saw

d- see

10) My cousin…….. his leg last saturday while skiing.

a- breaks

b- break

c- broke

d- broken

11) ……hungry? No, not really

a- are you

b- have you

c- do you have

d- am I

12) What time is it? ……8 o'clock

a- It has

b- I does

c- It's

d- It are

13) Can I have ……oil, please? Of course.

a- Any

b- Some

Istituto Statale Istruzione Superiore
"LUIGI DE' MEDICI"
Via Zabatta, 19 - 80044 - OTTAVIANO (NA)
Tel. 0815293222 - Fax 0815295420
E-mail: nais05800r@istruzione.it - nais05800r@pec.istruzione.it
Cod.Mecc. NAIS05800R - Cod. Fisc. 84007150638
I.P.S.E.O.A. – sede Centrale - Via Zabatta 19 Ottaviano (NA) - Tel. 0815293222 - Fax 0815295420
I.P.S.E.O.A. – sede Succ.le- Via Funari – Ottaviano (NA) – Tel. 0815294074 – 0813624604
I.P.S.E.O.A. – corso Serale – Via Zabatta 19 Ottaviano (NA) - Tel. 0815293222 - Fax 0815295420
Sede Aggregata – I.P.I.A. - Via C. Peano – Ottaviano (NA) – Tel. 0818278079

c- No

d- None

14) He often ……his car at the weekend

a- Washs

b- Wash

c- Don't wash

d- Washes

15) I'm …….Mrs Dell this afternoon

a- Meeting

b- Meet

c- Meets

d- Meeting

Il Capodipartimento

Istituto Statale Istruzione Superiore

"LUIGI DE' MEDICI"
Via Zabatta, 19 - 80044 - OTTAVIANO (NA)
Tel. 0815293222 - Fax 0815295420
E-mail: nais05800r@istruzione.it - nais05800r@pec.istruzione.it
Cod.Mecc. NAIS05800R - Cod. Fisc. 84007150638
I.P.S.E.O.A. – sede Centrale - Via Zabatta 19 Ottaviano (NA) - Tel. 0815293222 - Fax 0815295420
I.P.S.E.O.A. – sede Succ.le- Via Funari – Ottaviano (NA) – Tel. 0815294074 – 0813624604
I.P.S.E.O.A. – corso Serale – Via Zabatta 19 Ottaviano (NA) - Tel. 0815293222 - Fax 0815295420
Sede Aggregata – I.P.I.A. - Via C. Peano – Ottaviano (NA) – Tel. 08182

PROVA BIENNIO - STORIA IPIA

1) La preistoria:
a- inizia con la scoperta dell'agricoltura
b- è il periodo in cui l'uomo non conosce l'uso del fuoco
c- inizia con la comparsa dell'uomo sulla Terra e termina con l'invenzione della scrittura
d- è il periodo che precede la comparsa dell'uomo sulla Terra.

2) I primi uomini erano:
a- allevatori e raccoglitori
b- raccoglitori e cacciatori
c- cacciatori e agricoltori
d- agricoltori e allevatori

3) Gli Hittiti in battaglia potevano contare su
a- una fanteria efficiente
b- armi in bronzo
c- il carro da guerra
d- le catapulte

4) La capitale dell'Antico Regno era
a- Tebe
b- Avaris
c- Menfi
d- la Valle dei Re

5)Solone cancellò
a- i debiti dei cittadini ateniesi
b- la falange oplitica

c- la tirannide di Pisistrato
d- l'assemblea di tutti i cittadini

6) Durante il paleolitico gli uomini
a- partendo dall'Africa, cominciarono ad occupare l'Europa e l'Asia
b- cominciarono a lavorare il rame
c- cominciarono ad occupare numerosi territori dell'America
d- divennero sedentari

7) Oltre che in Mesopotamia e in Egitto, nacquero grandi civiltà fluviali
a- in Palestina
b- in Nord Africa
c- nell'Europa centro -settentrionale
d- in India e in Cina

8) Intorno al 5000 a.C. gli uomini
a- cominciarono a lavorare il rame
b- cominciarono a lavorare il bronzo
c- inventarono la scrittura
d- cominciarono a lavorare il ferro

9) Per il popolo ebraico il termine " Messia"
a- indica Mosè ,colui che riportò gli Ebrei dall'Egitto alla Palestina
b- è il nome del dio, significa "colui che è"
c- significa " profeta" uomo che parla ispirato da Dio
d- significa" unto" perché il segno del potere non era la corona ma un olio profumato

10) Alla morte di Alessandro
a- il suo impero fu conquistato dai Romani
b- il suo impero venne diviso tra i diadochi
c- i Persiani riconquistarono tutti i territori perduti
d- il Regno d'Egitto sottomise tutti gli altri regni ellenici

11) A Roma i liberti erano
a- cittadini che lavoravano nelle colonie
b-schiavi sottomessi a un padrone
c-cittadini liberi che si mettevano sotto la protezione di un potente
d-schiavi liberati

12) Le guerre puniche si conclusero
a- nel 216 a.C. con la sconfitta dei Romani a Canne

b- nel 202con la vittoria di Annibale sui Romani
c- nel146 con la distruzione di Cartagine
d- nel 98 a..C. con la vittoria definitiva dei Romani

13) Gesù venne crocifisso
a- al tempo dell'imperatore Tiberio
b- al tempo dell'imperatore Vespasiano
c- al tempo dell'imperatore Marco Aurelio
d- al tempo dell'imperatore Traiano

14) Il Monachesimo nacque
a-in Italia, a Montecassino
b-in Gallia
c- nel Medio Oriente e in Egitto
d- nel nord Africa

15) Nei luoghi di culto dei mussulmani non troveremo mai
a- un tappeto
b- una colonna
c- una persona inginocchiata
d- una raffigurazione di Allah

Il Capodipartimento

Istituto Statale Istruzione Superiore

"LUIGI DE' MEDICI"
Via Zabatta, 19 - 80044 - OTTAVIANO (NA)
Tel. 0815293222 - Fax 0815295420
E-mail: nais05800r@istruzione.it - nais05800r@pec.istruzione.it
Cod.Mecc. NAIS05800R - Cod. Fisc. 84007150638
I.P.S.E.O.A. – sede Centrale - Via Zabatta 19 Ottaviano (NA) - Tel. 0815293222 - Fax 0815295420
I.P.S.E.O.A. – sede Succ.le- Via Funari – Ottaviano (NA) – Tel. 0815294074 – 0813624604
I.P.S.E.O.A. – corso Serale – Via Zabatta 19 Ottaviano (NA) - Tel. 0815293222 - Fax 0815295420
Sede Aggregata – I.P.I.A. - Via C. Peano – Ottaviano (NA) – Tel. 0818278079

PROVE DI GEOGRAFIA

1) La popolazione mondiale negli ultimi 100 anni è cresciuta a ritmi esponenziali. Le principali cause di tale crescita sono da attribuire a:
   a) scoperta di nuove tecnologie in campo informatico e economico;
   b) miglioramento del sistema economico produttivo delle aziende agroalimentari;
   c) scoperta di nuovi farmaci in campo medico, miglioramento del sistema igienico-sanitario e sviluppo economico-sociale.
   d) scoperta di nuovi virus

2) La piramide demografica ci permette di individuare e comprendere in modo veloce:
   a) se stiamo osservando le dinamiche demografiche di un paese sviluppato o poco sviluppato;
   b) la crescita economica dei paesi più sviluppati;
   c) la crescita del sistema industriale dei paesi industrializzati.
   d) la crescita dei sistemi informatici

3) Il saldo naturale della popolazione è dato:
   a) dalla differenza tra il tasso di natalità e tasso di mortalità;
   b) dinamiche migratorie;
   c) dalla differenza tra le entrate e le uscite monetarie di un paese.
   d) dalla differenza tra il tasso di fecondità e l'aspettativa di vita

4) La densità media di popolamento indica:
   a) mediamente quante persone vivono su un chilometro quadrato(Km2) di superfice terrestre;
   b) le persone che vivono in una grande città
   c) le persone che vivono mediamente nelle aree rurali
   d) le persone che vivono in aree urbane

5) Le migrazioni volontarie rappresentano lo spostamento di una persona o un gruppo di persone dalla propria dimora abituale per motivi:

a) economici al fine di migliorare il proprio status socio-economico
b) legati alle guerre
c) legati a cause politiche
d) legati ad eventi eccezionali (terremoti, alluvioni o altro tipo di catastrofe naturale)

1) Le stato italiano è suddiviso in:

a) 20 regioni

b) 21 regioni

c) 25 regioni

d) 19 regioni

2) La piramide demografica ci permette di individuare e comprendere in modo veloce:

a) se stiamo osservando le dinamiche demografiche di un paese sviluppato o poco sviluppato;
b) la crescita economica dei paesi più sviluppati;
c) la crescita del sistema industriale dei paesi industrializzati.
d) la crescita dei sistemi informatici

3) Il saldo naturale della popolazione è dato:

a) dalla differenza tra il tasso di natalità e tasso di mortalità;
b) dinamiche migratorie;
c) dalla differenza tra le entrate e le uscite monetarie di un paese.
d) dalla differenza tra il tasso di fecondità e l'aspettativa di vita

4) La densità media di popolamento indica:

a) mediamente quante persone vivono su un chilometro quadrato(Km2) di superfice terrestre;
b) le persone che vivono in una grande città
c) le persone che vivono mediamente nelle aree rurali
d) le persone che vivono in aree urbane

5) Le migrazioni volontarie rappresentano lo spostamento di una persona o un gruppo di persone dalla propria dimora abituale per motivi:

a) economici al fine di migliorare il proprio status socio-economico
b) legati alle guerre
c) legati a cause politiche
d) legati ad eventi eccezionali (terremoti, alluvioni o altro tipo di catastrofe naturale)

6) Sul territorio italiano la moneta o valuta “Euro” entra ufficialmente in circolazione nel:

a) 2010

b) 2002

c) 2004

d) 2000

7) La piramide demografica ci permette di individuare e comprendere in modo veloce:

a) se stiamo osservando le dinamiche demografiche di un paese sviluppato o poco sviluppato;
b) la crescita economica dei paesi più sviluppati;
c) la crescita del sistema industriale dei paesi industrializzati.
d) la crescita dei sistemi informatici

8) Il saldo naturale della popolazione è dato:

a) dalla differenza tra il tasso di natalità e tasso di mortalità;
b) dinamiche migratorie;
c) dalla differenza tra le entrate e le uscite monetarie di un paese.
d) dalla differenza tra il tasso di fecondità e l’aspettativa di vita

9) La densità media di popolamento indica:

a) mediamente quante persone vivono su un chilometro quadrato(Km2) di superfice terrestre;
b) le persone che vivono in una grande città
c) le persone che vivono mediamente nelle aree rurali
d) le persone che vivono in aree urbane

10) La popolazione mondiale negli ultimi 100 anni è cresciuta a ritmi esponenziali. Le principali cause di tale crescita sono da attribuire a:

a) scoperta di nuove tecnologie in campo informatico e economico;
b) miglioramento del sistema economico produttivo delle aziende agroalimentari;
c) scoperta di nuovi farmaci in campo medico, miglioramento del sistema igienico-sanitario e sviluppo economico-sociale.
d) scoperta di nuovi virus

Istituto Statale Istruzione Superiore

"LUIGI DE' MEDICI"
Via Zabatta, 19 - 80044 - OTTAVIANO (NA)
Tel. 0815293222 - Fax 0815295420
E-mail: nais05800r@istruzione.it - nais05800r@pec.istruzione.it
Cod.Mecc. NAIS05800R - Cod. Fisc. 84007150638
I.P.S.E.O.A. – sede Centrale - Via Zabatta 19 Ottaviano (NA) - Tel. 0815293222 - Fax 0815295420
I.P.S.E.O.A. – sede Succ.le- Via Funari – Ottaviano (NA) – Tel. 0815294074 – 0813624604
I.P.S.E.O.A. – corso Serale – Via Zabatta 19 Ottaviano (NA) - Tel. 0815293222 - Fax 0815295420
Sede Aggregata – I.P.I.A. - Via C. Peano – Ottaviano (NA) – Tel. 0818278079

DIRITTO E ECONOMIA

1. L'ordinamento giuridico è costituito da:

a) norme sociali

b) norme giuridiche e sociali

c) norme religiose, morali e di buona educazione

d) norme giuridiche

2. Non è un diritto soggettivo il diritto:

a) di voto

b) di proprietà

c) di appropriarsi delle cose altrui

d) di credito

3. In una repubblica presidenziale:

a) Il Presidente viene scelto tra i membri più anziani del Parlamento

b) il Presidente viene eletto dal Parlamento

c) il Presidente viene nominato dal Governo

d) il Presidente viene eletto direttamente dal popolo

4. La capacità giuridica:

a) si acquista alla nascita

b) si acquista al compimento dei 14 anni

c) si acquista al compimento dei 18 anni

d) si può perdere nel corso della vita

5. **Quando parlano di mercato gli economisti intendono:**

a) il luogo dove si compera

b) il luogo dove si vende

c) il luogo dove si compera e si vende

d) l'attività dei compratori e dei venditori

Il Coordinatore di dipartimento

Istituto Statale Istruzione Superiore

"LUIGI DE' MEDICI"
Via Zabatta, 19 - 80044 - OTTAVIANO (NA)
Tel. 0815293222 - Fax 0815295420
E-mail: nais05800r@istruzione.it - nais05800r@pec.istruzione.it
Cod.Mecc. NAIS05800R - Cod. Fisc. 84007150638
I.P.S.E.O.A. – sede Centrale - Via Zabatta 19 Ottaviano (NA) - Tel. 0815293222 - Fax 0815295420
I.P.S.E.O.A. – sede Succ.le- Via Funari – Ottaviano (NA) – Tel. 0815294074 – 0813624604
I.P.S.E.O.A. – corso Serale – Via Zabatta 19 Ottaviano (NA) - Tel. 0815293222 - Fax 0815295420
Sede Aggregata – I.P.I.A. - Via C. Peano – Ottaviano (NA) – Tel. 0818278079

1. Sono elementi costitutivi dello Stato:

a) il popolo, il territorio e l'organizzazione sovrana

b) il territorio e la popolazione

c) il l'organizzazione sovrana e i cittadini

d) il territorio, la popolazione e l'organizzazione sovrana

2. Il Governo deve presentare il suo programma, per ottenerne la fiducia:

a) al capo dello Stato

b) al Presidente del Consiglio

c) al Parlamento

d) alla nazione

3. Rappresenta l'unità nazionale ed è garante della Costituzione:

a) il capo del Governo

b) il Presidente della Repubblica

c) il premier

d) il Presidente delle Camere

4. Nel mercato di oligopolio:

a) i prodotti venduti sono sempre omogenei

b) vi sono un solo venditore e un solo compratore

c) vi sono poche imprese di grandi dimensioni

d) vi è una forte concorrenza

5. La moneta è una riserva di valore perché:

a) permette di accumulare e trasferire ricchezza

b) attribuisce ad ogni bene e servizio il proprio valore

c) è un mezzo universale di pagamento

d) favorisce gli scambi

Il coordinatore di dipartimento

DIRITTO ED ECONOMIA

1. L'ordinamento giuridico è costituito da:

a) norme sociali

b) norme giuridiche e sociali

c) norme religiose, morali e di buona educazione

d) norme giuridiche

2. La nazione è:

a) un ente territoriale sovrano

b) una comunità di cittadini

c) un insieme di persone con legami linguistici, culturali ecc.

d) una comunità di cittadini e stranieri

3. Il Parlamento svolge funzioni:

a) elettorali e legislative

b) legislative

c) esecutive e amministrative

d) di corpo elettorale, di controllo e legislative

4. Le tasse devono essere pagate:

a) da chiunque

b) da chi ha un reddito o un patrimonio

c) da chi usufruisce di uno specifico servizio pubblico

d) da chi ottiene un vantaggio da un servizio offerto alla collettività

5. La quantità domandata di un bene è:

a) direttamente proporzionale al prezzo

b) direttamente proporzionale ai costi dei fattori produttivi

c) inversamente proporzionale al prezzo

d) indipendente al variare del prezzo

Il coordinatore di dipartimento

Istituto Statale Istruzione Superiore

"LUIGI DE' MEDICI"

Via Zabatta, 19 - 80044 - OTTAVIANO (NA)

Tel. 0815293222 - Fax 0815295420

E-mail: nais05800r@istruzione.it - nais05800r@pec.istruzione.it

Cod.Mecc. NAIS05800R - Cod. Fisc. 84007150638

I.P.S.E.O.A. – sede Centrale - Via Zabatta 19 Ottaviano (NA) - Tel. 0815293222 - Fax 0815295420

I.P.S.E.O.A. – sede Succ.le- Via Funari – Ottaviano (NA) – Tel. 0815294074 – 0813624604

I.P.S.E.O.A. – corso Serale – Via Zabatta 19 Ottaviano (NA) - Tel. 0815293222 - Fax 0815295420

Sede Aggregata – I.P.I.A. - Via C. Peano – Ottaviano (NA) – Tel. 0818278079

PROVA BIENNIO - IPIA

1) La frazione $\frac{5}{4}$ è compresa tra gli interi:

   a- 4 e 5

   b- 1 e 2

   c- 0 e 1

   d- 5 e 4

2) Quale tra le seguenti affermazioni è falsa?

   a- Alcuni multipli di 4 sono anche multipli di 8.

   b- Tutti i multipli di 8 sono anche multipli di 4.

   c- Tutti i numeri pari sono fra i multipli di 8.

   d- Alcuni numeri pari sono multipli di 8.

3) Considera un quadrato di lato a. Se si aumenta il lato a del 20%, si ottiene un nuovo quadrato di lato b. Quale delle seguenti espressioni rappresenta la misura di b?

   a- 20a

   b- $a + 20$

   c- $1{,}20a$

   d- $a + 0{,}20$

Il Capodipartimento: Amato Daniela

4) Due equazioni si dicono equivalenti se

a- hanno la stessa lettera incognita

b- hanno le stesse soluzioni

c- sono dello stesso grado

d- hanno gli stessi coefficienti della x

5) Se B e C sono due polinomi rispettivamente di gradi m e n e se $\mathrm{A} = \mathrm{B} \cdot \mathrm{C}$, il polinomio A ha grado:

a- $m \cdot n$

b- $m - n$

c- $m + n$

d- $\mathrm{n} - \mathrm{m}$

6) Quale tra le seguenti frazioni è la minore?

a- $\frac{4}{5}$

b- $\frac{3}{4}$

c- $\frac{8}{7}$

d- $\frac{4}{3}$

7) $M.C.D.(124;\ 72; 63) =$

a- 63

b- 9

c- 21

d- 1

8) Nelle seguenti frazioni n è un numero naturale maggiore di 1. Qual è la frazione maggiore?

a- $\frac{7}{n+1}$

b- $\frac{7}{n}$

c- $\frac{7}{n+2}$

d- $\frac{7}{n-1}$

9) Le scritture: $\frac{2}{100}$; 0,002; 0,02; $2 \cdot 10^{-2}$ rappresentano lo stesso numero tranne una. Quale?

a- $\frac{2}{100}$

b- 0,002

c- 0,02

d- $2 \cdot 10^{-2}$

10) $m.c.m.(35;\ 49; 70) =$

a- 70

b- 245

c- 490

d- 440

11) La frazione $\frac{15}{12}$ dà origine ad un numero:

a- decimale finito

b- decimale periodico semplice

c- decimale periodico misto

d- non decimale

12)

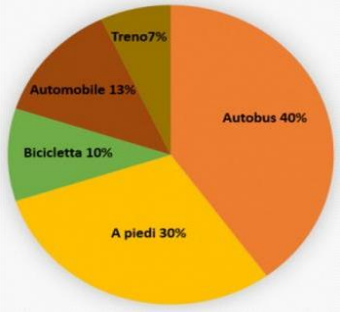

Da un'indagine fatta sugli alunni dell'Istituto Seneca è emerso che gli studenti utilizzano i seguenti mezzi di trasporto per raggiungere la scuola: automobile, autobus, treno, bicicletta, a piedi. Se il numero degli studenti è 1200 qual è il numero di studenti che utilizza il treno?

a- 360

b- 120

c- 84

d- 94

13) In un negozio di articoli sportivi è stato applicato uno sconto del 30% su tutto l'abbigliamento. Se il prezzo iniziale di una tuta era di 85€, quale sarà il risparmio in euro per chi l'acquista?

a- 11,50€

b- 25,50€

c- 25€

d- 30€

14) Solo uno dei seguenti monomi *non* è mai negativo, qualunque sia il valore attribuito alle lettere. Quale?

a- $-2x^3y^4$

b- $4x^2y$

c- x^2y^2

d- xy^2

15) L'espressione $16a^{10}b^6$ è il quadrato di:

a- $4a^3b^5$

b- $8a^5b^3$

c- $-4a^5b^3$

d- $-8a^3b^5$

16) I due lati obliqui di un triangolo isoscele misurano ciascuno "a", la base misura "b". Il perimetro del triangolo è:

a- $2a + b$

b- $a + 2b$

c- $2(a + b)$

d- $\frac{2a+b}{2}$

17) Sostituendo nel polinomio $x^2 + 2x + 1$ il valore $x = 1$ si ottiene:

a- 3

b- 4

c- 5

d- 1

18) Sostituendo i valori $x = -1;\ y = \frac{3}{2}$ nel polinomio $x^2 + 2xy + y^2$ si ottiene:

a- 4

b- $\frac{3}{4}$

c- $\frac{1}{4}$

d- $-\frac{7}{2}$

19) $x^{2n} : x^n + 2x^n =$

a- $2x^n$

b- $x^2 + 2x^n$

c- $3x^{5n}$

d- $3x^n$

20)

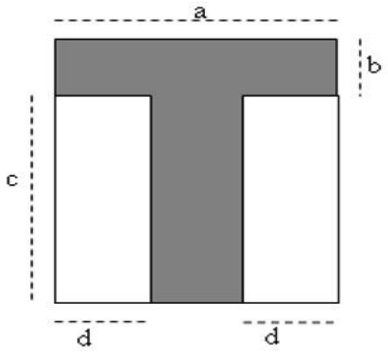

L'area della figura di colore grigio è:

a- $ab + ac + dc$

b- $abc - 2cd$

c- $2ab + 2bc - 2ad$

d- $ab - 2ac - 2dc$

21)

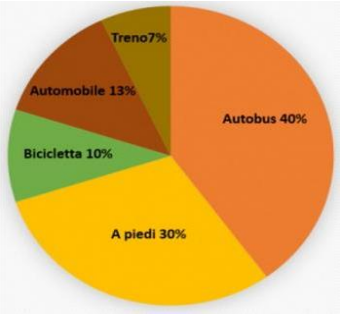

Da un'indagine fatta sugli alunni dell'Istituto Seneca è emerso che gli studenti utilizzano i seguenti mezzi di trasporto per raggiungere la scuola: automobile, autobus, treno, bicicletta, a piedi. Se il numero degli studenti è 1200 qual è il numero di studenti che utilizzano mezzi di trasporto non inquinanti?

a- 360

b- 480

c- 84

d- 94

22) Quale tra i seguenti quadrati di binomio è svolto correttamente?

a- $(a+b)^2 = a^2 + b^2$

b- $(a-b)^2 = a^2 - b^2$

c- $(x-y)^2 = x^2 - y^2 + 2xy$

d- $(-x-y)^2 = x^2 + y^2 + 2xy$

23) Qual è la soluzione dell'equazione $2x = 0$?

a- $x = \frac{1}{2}$

b- $x = 0$

c- impossibile

d- indeterminata

24) Qual è la soluzione dell'equazione $\frac{1}{2}x = 4$?

a- $x = 2$

b- $x = 4$

c- $x = 8$

d- $x = \frac{1}{2}$

25) Il secondo principio di equivalenza delle equazioni ci consente di:

a- moltiplicare primo e secondo membro per una stessa quantità diversa da zero

b- moltiplicare primo e secondo membro per una stessa quantità uguale a zero

c- dividere primo e secondo membro per una stessa quantità uguale a zero

d- moltiplicare primo e secondo membro per numeri arbitrari e diversi tra loro

26)

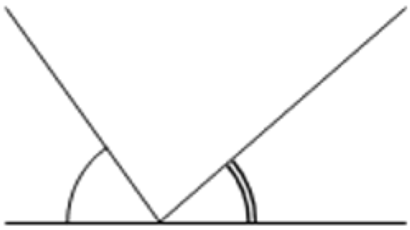

I due angoli rappresentati in figura sono:

a- opposti al vertice
b- adiacenti
c- consecutivi
d- nessuna delle precedenti

27) La media aritmetica dei numeri 3, 5, 7, 11, 6 è uguale a:

a- 6

b- 6,4

c- 8

d- 32

28) Due angoli la cui somma dà un angolo retto si dicono:

a- complementari

b- supplementari

c- ottusi

d- esplementari

29) Il polinomio $5a^2 - 3ab + 7b^2$ è:

a- omogeneo

b- di quarto grado

c- ordinato secondo le potenze decrescenti di b

d- di sesto grado

30) $\left(\frac{1}{2}x^2 - x\right)\left(\frac{1}{2}x - 2\right) =$

a- $x^3 - \frac{1}{2}x + 2$

b- $\frac{1}{4}x^3 - \frac{1}{2}x^2 + 2x - 2$

c- $\frac{1}{4}x^3 - \frac{3}{2}x^2 + 2x$

d- $x^3 - \frac{1}{2}x^2 - 2x$

Il Capodipartimento

Istituto Statale Istruzione Superiore

"LUIGI DE' MEDICI"
Via Zabatta, 19 - 80044 - OTTAVIANO (NA)
Tel. 0815293222 - Fax 0815295420
E-mail: nais05800r@istruzione.it - nais05800r@pec.istruzione.it
Cod.Mecc. NAIS05800R - Cod. Fisc. 84007150638
I.P.S.E.O.A. – sede Centrale - Via Zabatta 19 Ottaviano (NA) - Tel. 0815293222 - Fax 0815295420
I.P.S.E.O.A. – sede Succ.le- Via Funari – Ottaviano (NA) – Tel. 0815294074 – 0813624604
I.P.S.E.O.A. – corso Serale – Via Zabatta 19 Ottaviano (NA) - Tel. 0815293222 - Fax 0815295420
Sede Aggregata – I.P.I.A. - Via C. Peano – Ottaviano (NA) – Tel. 0818278079

SCIENZE INTEGRATE - DOMANDE A RISPOSTA MULTIPLA

1) I terremoti sono:
a) movimenti della crosta terrestre
b) stravolgimenti del suolo
c) rumori di fondo di un passaggio aereo
d) spaccature del nucleo terrestre

2) Quale dei seguenti numeri è più vicino a 10?
a) 0,10
b) 9,99
c) 10,10
d) 10,90

3) Un Anno Luce è:
a) La distanza percorsa da una stella in un anno
b) La quantità di luce emessa da una stella in un anno
c) La distanza percorsa dalla luce in un anno
d) La durata in giorni di un anno

4) La fotosintesi clorofilliana avviene:
a) negli animali
b) nelle piante
c) nell'uomo
d) nei minerali

5) Quale è la distanza approssimativa tra Napoli e Roma?
a) 250 m
b) 25000 m
c) 250 km
d) 25000 dm

6) Il sistema solare è formato da:

a) stelle e comete
b) Sole, pianeti, satelliti
c) buchi neri e asteroidi
d) galassie, meteoriti, via Lattea

7) Che cos'è la cellula?

a) L'unità fondamentale che costituisce ogni essere vivente
b) La sostanza fondamentale di cui è costituito ogni essere vivente
c) Il composto che forma la materia degli esseri viventi
d) Una piccola struttura naturale di una pianta

8) Tra i seguenti fenomeni, quale pensi che sia un fenomeno chimico?

a) L'ebollizione dell'acqua
b) La combustione della candela
c) La caduta di un sasso
d) La fusione del ghiaccio

9) Un'automobile ha percorso 120 km in 60 min. La sua velocità media è stata:

a) 2 km/h
b) 120 km/h
c) 100 km/h
d) 12 km/h

10) Tra le seguenti sostanze quali pensi sia un miscuglio?

a) Il Metano
b) Lo zinco
c) Il sale da cucina
d) Il latte

11) Il composto più abbondante nel corpo umano è:

a) il cloruro di sodio
b) l'acqua
c) l'anidride carbonica
d) l'ossigeno

12) Il termine ecologia significa:

a) studio dei principali fattori di inquinamento
b) studio dell'ambiente e degli esseri che ci vivono
c) studio dei fattori climatici e delle loro conseguenze
d) studio della Terra

13) L'ozono che si trova nella stratosfera è un gas.

Qual è la sua funzione in relazione al mantenimento delle condizioni di vita sulla Terra?

a) Fa aumentare la temperatura nell'atmosfera.

b) Protegge il pianeta dai Cloro Fluoro Carburi (CFC).
c) Riduce la quantità di anidride carbonica nell'atmosfera.
d) Protegge il pianeta dalle radiazioni ultraviolette

14) Quale tra i seguenti elementi chimici "*non*" è essenziale nella costituzione della materia vivente?

a) Ossigeno
b) Carbonio
c) Elio
d) Azoto

15) Le piante da dove ricavano il carbonio necessario alla costruzione delle sostanze organiche che formano la materia vivente delle loro cellule?

a) Dal terreno attraverso le radici
b) Dall'acqua atmosferica in cui è disciolto
c) Dalla materia organica degli organismi morti in decomposizione
d) Dall'anidride carbonica dell'atmosfera

Il Capodipartimento

Istituto Statale Istruzione Superiore

"LUIGI DE' MEDICI"
Via Zabatta, 19 - 80044 - OTTAVIANO (NA)
Tel. 0815293222 - Fax 0815295420
E-mail: nais05800r@istruzione.it - nais05800r@pec.istruzione.it
Cod.Mecc. NAIS05800R - Cod. Fisc. 84007150638
I.P.S.E.O.A. – sede Centrale - Via Zabatta 19 Ottaviano (NA) - Tel. 0815293222 - Fax 0815295420
I.P.S.E.O.A. – sede Succ.le- Via Funari – Ottaviano (NA) – Tel. 0815294074 – 0813624604
I.P.S.E.O.A. – corso Serale – Via Zabatta 19 Ottaviano (NA) - Tel. 0815293222 - Fax 0815295420
Sede Aggregata – I.P.I.A. - Via C. Peano – Ottaviano (NA) – Tel. 0818278079

PROVA A 1 BIENNIO - TIC

1) L'espressione software indica:

a- I video giochi
b- Un particolare tipo di case
c- L'insieme dei programmi installati sul pc
d- La tastiera, il mouse, il monitor ecc

2) Quali caratteristiche hanno gli ipertesti presenti sul web ?
a- Devono essere in formato HTLM
b- Sono privi di collegamenti
c- Sono privi di immagini
d- Devono essere scritti in pdf

3) Con il termine hardware si indica :
a- I dischetti e i cd-rom
b- L'insieme dei componenti fisici interni al computer
c- Le memorie esterne del computer
d- I programmi

4) In quale unità di misura è normalmente espressa la capacità di memoria di un hard –disk?
a- Kbyte
b- Bit
c- Mbyte
d- Gbyte.

5) Una rete internet locale che collega i pc in varie stanze di un ufficio è una rete:
a- LAN
b- WAN
c- GAN
d- WORD

PROVA B 1 BIENNIO -TIC

1) Un URL è
   a- l'indirizzo di una pagina web
   b- un tipo di memoria
   c- un moderno processore
   d- un grido molto forte

2) Un Byte è una sequenza composto da
   a- 2 bit
   b- 4 bit
   c- 8 bit
   d- 16 bit

3) www è l'abbreviazione di
   a- world wide web
   b- word wide web
   c- world wise web
   d- word wise web

4) In excel è possibile unire piu celle?
   a- No
   b- Si, ma solo della stessa riga
   c- Si, in qualunque posizione
   d- Si, solo se sono contigue

5) Premendo sulla tastiera i tasti CTRL + C:

   a- Si copia un file, un testo, una cartella
   b- Si incolla un file, un testo, una cartella
   c- Si taglia un file, un testo, una cartella
   d- Si salva il file

PROVA C 1 BIENNIO - TIC

1) Quanti valori puo assumere un Byte?
   a- 16
   b) 32
   c) 128
   d) 256

2) Tra le seguenti coppie (estensione e programma corrispondente) quali è corretta:
   a- xls – MS Power Point
   b- docx – MS Word
   c- pdf - MS Pubblisher
   d- ppt – MS Excel

3) La tastiera è normalmente una periferica di
   a- Input
   b- Output
   c- Input e output
   d- Neutra

4) Un Browser
   a- è un componente hardware del computer
   b- è un programma che permette di navigare in internet
   c- è un programma di scrittura testi
   d- è un sito internet

5) Linux è:
   a- un sito web
   b- un sistema operativo
   c- un programma per la gestione delle immagini
   d- un videogioco

Il Capodipartimento

Istituto Statale Istruzione Superiore

"LUIGI DE' MEDICI"
Via Zabatta, 19 - 80044 - OTTAVIANO (NA)
Tel. 0815293222 - Fax 0815295420
E-mail: nais05800r@istruzione.it - nais05800r@pec.istruzione.it
Cod.Mecc. NAIS05800R - Cod. Fisc. 84007150638
I.P.S.E.O.A. – sede Centrale - Via Zabatta 19 Ottaviano (NA) - Tel. 0815293222 - Fax 0815295420
I.P.S.E.O.A. – sede Succ.le- Via Funari – Ottaviano (NA) – Tel. 0815294074 – 0813624604
I.P.S.E.O.A. – corso Serale – Via Zabatta 19 Ottaviano (NA) - Tel. 0815293222 - Fax 0815295420
Sede Aggregata – I.P.I.A. - Via C. Peano – Ottaviano (NA) – Tel. 0818278079

PROVA BIENNIO – LABORATORIO TECNOLOGICO ESERCITAZIONE TESSILE-ABBIGLIAMENTO

1) Il drittofilo del cartamodello è fondamentale?
   - a- Si
   - b- No
   - c- A seconda dei casi
   - d- Solo per modelli in sbieco

2) Come si deve fare per dare più larghezza al fondo del pantalone?
   - a- Allargare i centimetri mancanti solo dalla cucitura esterna della gamba
   - b- Questa operazione non viene mai messa in atto
   - c- Allargare solo dalla cucitura interna della gamba
   - d- Allargare i centimetri mancanti dividendoli per le quattro cuciture della gamba

3) Quali sono le misure per ottenere la gonna base?
   - a- Circonferenza bacino, lunghezza vita, circonferenza vita e posizione bacino
   - b- Circonferenza bacino, circonferenza vita, lunghezza gonna e posizione bacino.
   - c- Circonferenza vita, circonferenza bacino, lunghezza gonna e lunghezza cavallo
   - d- Circonferenza vita, circonferenza bacino, lunghezza gonna e circonferenza petto

4) A cosa servono le pinces su una gonna base?
   - a- Allargare la gonna in vita

b- Stringere il bacino

c- Stringere la gonna in vita

d- Sono solo elementi di abbellimento

5) Come si trova il filo sbieco?

a- Sovrapponendo il drittofilo ordito con il drittofilo di trama

b- Sovrapponendo i due drittofilo di ordito

c- Sovrapponendo i due drittofilo di trama

d- Dipende dal tipo di tessuto

6) Nella fase di stiro i maggiori rischi sono dovuti a:

a- Sostanze chimiche

b- Lavoro ripetitivo

c- Alta temperatura e posture scorrette

d- Macchine in movimento

7) Leggere in chiave modellistica un figurino significa:

a- Individuare la tendenza moda, le caratteristiche estetiche, la fascia del mercato

b- Individuare il tracciato base, il tipo di trasformazione, i particolari, le rifiniture

c- Individuare i particolari, i tagli, le materie prime e gli accessori

d- Individuare il costo

8) La definizione di gonna diritta viene data quando:

a- Dalla circonferenza del bacino si restringe al fondo

b- Nel fondo ha la stessa circonferenza del bacino

c- Dalla circonferenza del bacino si allarga al fondo

d- Dalla circonferenza vita si allarga al fondo

9) Per realizzare una gonna svasata quale procedimento devi eseguire?

a- Lasciare aperta la pince e tagliare lungo il diritto filo

b- Chiudere la pince e tagliare lungo il diritto filo della pince

c- Apportare un taglio parallelo al diritto filo

d- Allargare ai lati della gonna

10) Quale delle misure rilevate stabilisce la taglia?

a- La circonferenza petto

b- La circonferenza vita

c- La circonferenza torace

d- La circonferenza bacino

11) Che cosa sono i valori di vestibilità?

a- Valori aggiunti alle misure da tabella o su soggetto

b- Valori che servono alla costruzione del tracciato base

c- Valori della tabella base

d- Valori stabiliti in base all'altezza del soggetto

12) Quando un modello si definisce simmetrico?

a- Quando la destra e la sinistra sono perfettamente uguali

b- Quando le due parti presentano significative differenze

c- Quando tagli e motivi sono riportati davanti e dietro

d- Quando la parte del davanti è diversa dal dietro

13) Che cos'è il diritto filo?

a- Una linea immaginaria del modello parallela alla trama del tessuto

b- Una linea del modello per la posizione delle pinces

c- Una linea del modello da posizionare parallela all'ordito del tessuto

d- Una linea del modello parallela al tessuto posta solo sul centro davanti e sul centro dietro

14) Che cosa sono i livelli nella modellistica dell'abbigliamento?

a- Un insieme di punti di misurazione di larghezza

b- Misure di circonferenza

c- Punti ben definiti che s'incontrano con le circonferenze

d- Punti dove creare le pinces

15) Con quale mezzo si rilevano le misure da un soggetto?

a- Per mezzo di una tabella

b- Per mezzo di un metro di legno

c- Per mezzo di un metro a nastro

d- Per mezzo di un cartamodello base già definito

Istituto Statale Istruzione Superiore

"LUIGI DE' MEDICI"
Via Zabatta, 19 - 80044 - OTTAVIANO (NA)
Tel. 0815293222 - Fax 0815295420
E-mail: nais05800r@istruzione.it - nais05800r@pec.istruzione.it
Cod.Mecc. NAIS05800R - Cod. Fisc. 84007150638
I.P.S.E.O.A. – sede Centrale - Via Zabatta 19 Ottaviano (NA) - Tel. 0815293222 - Fax 0815295420
I.P.S.E.O.A. – sede Succ.le- Via Funari – Ottaviano (NA) – Tel. 0815294074 – 0813624604
I.P.S.E.O.A. – corso Serale – Via Zabatta 19 Ottaviano (NA) - Tel. 0815293222 - Fax 0815295420
Sede Aggregata – I.P.I.A. - Via C. Peano – Ottaviano (NA) – Tel. 0818278079

PROVA BIENNIO – TECNOLOGIE E TECNICHE DI RAPPRESENTAZIONE GRAFICA

1) Il giallo per i Bizantini rappresentava:
   a) La luce ultraterrena
   b) La malattia
   c) Il tradimento
   d) L'oro e la ricchezza

2) Il mood di ispirazione è descritto da:
   a) Un titolo sintetico
   b) Sei palette colore
   c) Un ampio testo descrittivo
   d) Un collage di immagini

3) Le fiere di settore si svolgono generalmente
   a) Due volte l'anno
   b) Tre volte l'anno
   c) Quattro volte l'anno
   d) Per ogni stagione

4) La vista frontale del volto è riconducibile alla figura:
   a) Dell'ovale
   b) Del cerchio
   c) Del triangolo

d) Del rettangolo

5) Per rappresentare cappelli e gioielli si ricorre ad inquadrature a:
   a) Figura intera
   b) Campo medio
   c) Primo piano
   d) Primissimo piano

6) I colori primari sono:
   a) Giallo – rosso- blu
   b) Verde – rosso – blu
   c) Viola – rosso – blu
   d) Arancione – rosso – blu

7) Il pantone è:
   a) Una matita
   b) Una gomma
   c) Un colore
   d) Un pennarello

8) Il canone di proporzione corrisponde:
   a) 1:5
   b) 2:6
   c) 1:9
   d) 3:6

9) L'inchiostro di china è di origine:
   a) Animale
   b) Sintetica
   c) Alcolica
   d) Vegetale

10) Le matite dure sono contraddistinte dalla lettera:
   a) F
   b) H

c) B

d) D

11) Nel figurino a nove moduli e mezzo si allungano:

a) Cosce e gambe

b) Collo e busto

c) Testa e collo

d) Busto e cosce

12) L'acquarello è impiegato per rappresentare tessuti come:

a) Il velluto

b) Il lurex

c) La seta

d) La lana

13) Per rappresentare l'incarnato dei figurini è possibile ricorrere:

a) Ai colori acrilici

b) Ai ritagli di giornali

c) Alla carta velina

d) Ai fondi di caffè

14) La linea a corolla deriva:

a) Dalla forma rettangolare

b) Dalla forma triangolare

c) Dalla forma circolare

d) Dalla forma a trapezio

15) Il fast-fashion è una moda:

a) Veloce e a basso costo

b) Veloce e ad alto costo

c) Giovanile e ad alto costo

d) Elitaria e a basso costo